くみ	なまえ
ばん	

すうじを　なぞりましょう。

すうじと　おなじ　かずは　どちらでしょう。　〇を　しましょう。

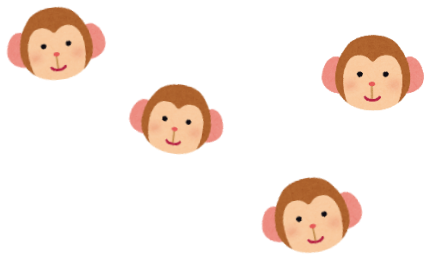	4	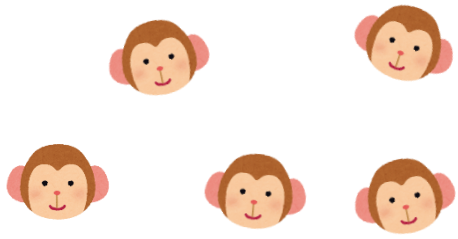
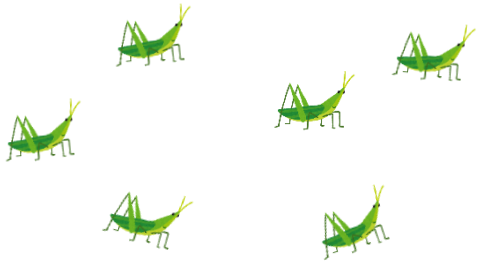	6	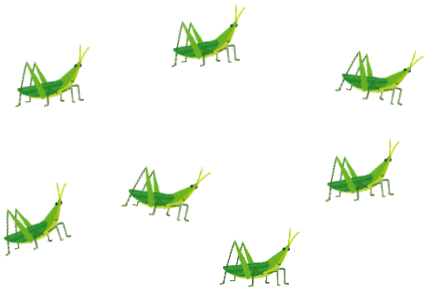
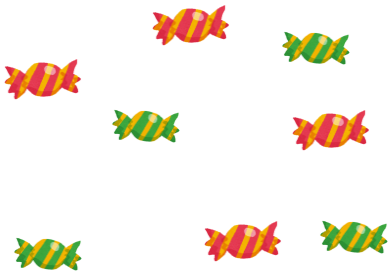	7	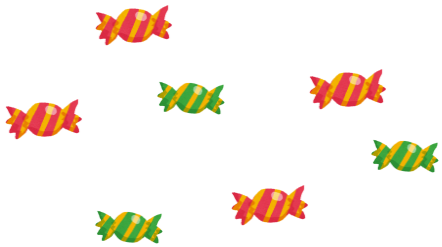
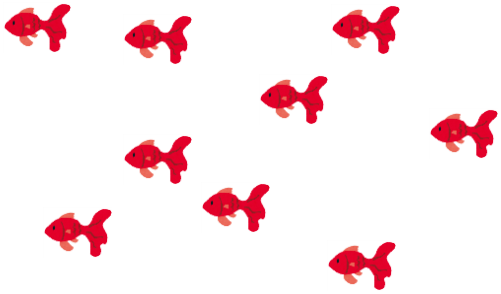	9	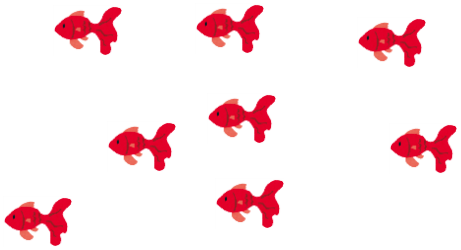